NOMiland
www.nomiland.eu

hand2mind

На основі блоків запиши приклад на додавання.
Потім запиши відповідний приклад на віднімання.

1.

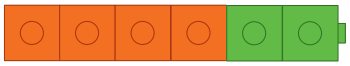

4 + 2 = 6

6 − 4 = 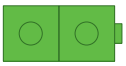

2.

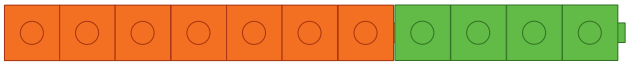

___ + ___ = ___

___ − ___ = 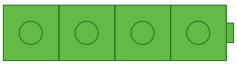

3.

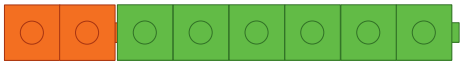

___ + ___ = ___

___ − ___ = 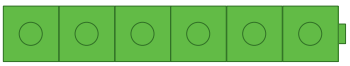

4.

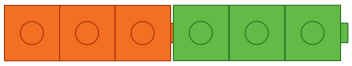

___ + ___ = ___

___ − ___ = 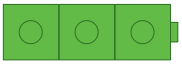

5.

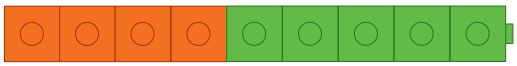

___ + ___ = ___

___ − ___ = 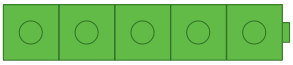

6.

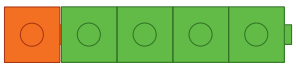

___ + ___ = ___

___ − ___ = 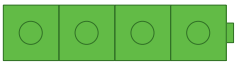